汽車　汽車　ポッポ　ポッポ
シュッポ　シュッポ　シュッポ
僕らを　乗せて　シュッポ
シュッポ　シュッポ
スピード　スピード　窓の　外
畑も　飛ぶ　飛ぶ　家も　飛ぶ
走れ　走れ　走れ
鉄橋だ　鉄橋だ　楽しいな

五匹の　子豚が　五匹の　子豚が
ラジオを　聞くと
いつも　ブーブー　歌って　チャールストン
五匹の　子豚が　五匹の　子豚が
じゃれ　あうと
まるで　リズムに　合わせて　チャールストン
だって　五匹の　子豚は　仲良しで
いつも　ダンスを　するのは　チャールストン
五匹の　子豚が　五匹の　子豚が
喧嘩を　しても
すぐに　仲良くなるの　チャールストン
五匹の　子豚の　お名前は
チー子に　ヤーちゃん　ルー坊
それに　スーちゃん　トン吉
皆の　名前を　足せば　ホラ
チャールストン

五匹の　子豚が　五匹の　子豚が
ラジオ　聞くと
ママも　気取って　踊るの　チャールストン
五匹の　子豚が　五匹の　子豚が
じゃれ　あうと
パパも　浮かれだすの　チャールストン
だって　五匹の　子豚は　仲良しで
いつも　ダンスを　するのは　チャールストン
五匹の　子豚が　五匹の　子豚が
昼寝を　しても
夢で　踊りだす　チャールストン

手を　たたきましょう
タンタンタン　タンタンタン
足踏み　しましょう
タンタンタンタン　タンタンタン
（以下の　※の　ところは、
以上を　くり返す）

笑いましょう
笑いましょう
アッハッハッ
ああ　面白い

アッハッハッ
アッハッハッ
アッハッハッ
（※）

怒りましょう
怒りましょう
ウンウンウン
ああ　面白い

ウンウンウン
ウンウンウン
ウンウンウン
（※）

泣きましょう
泣きましょう
エンエンエン
ああ面白い

エンエンエン
エンエンエン
エンエンエン

くじら

〔導入Ｌ－２－Ｉ－②〕

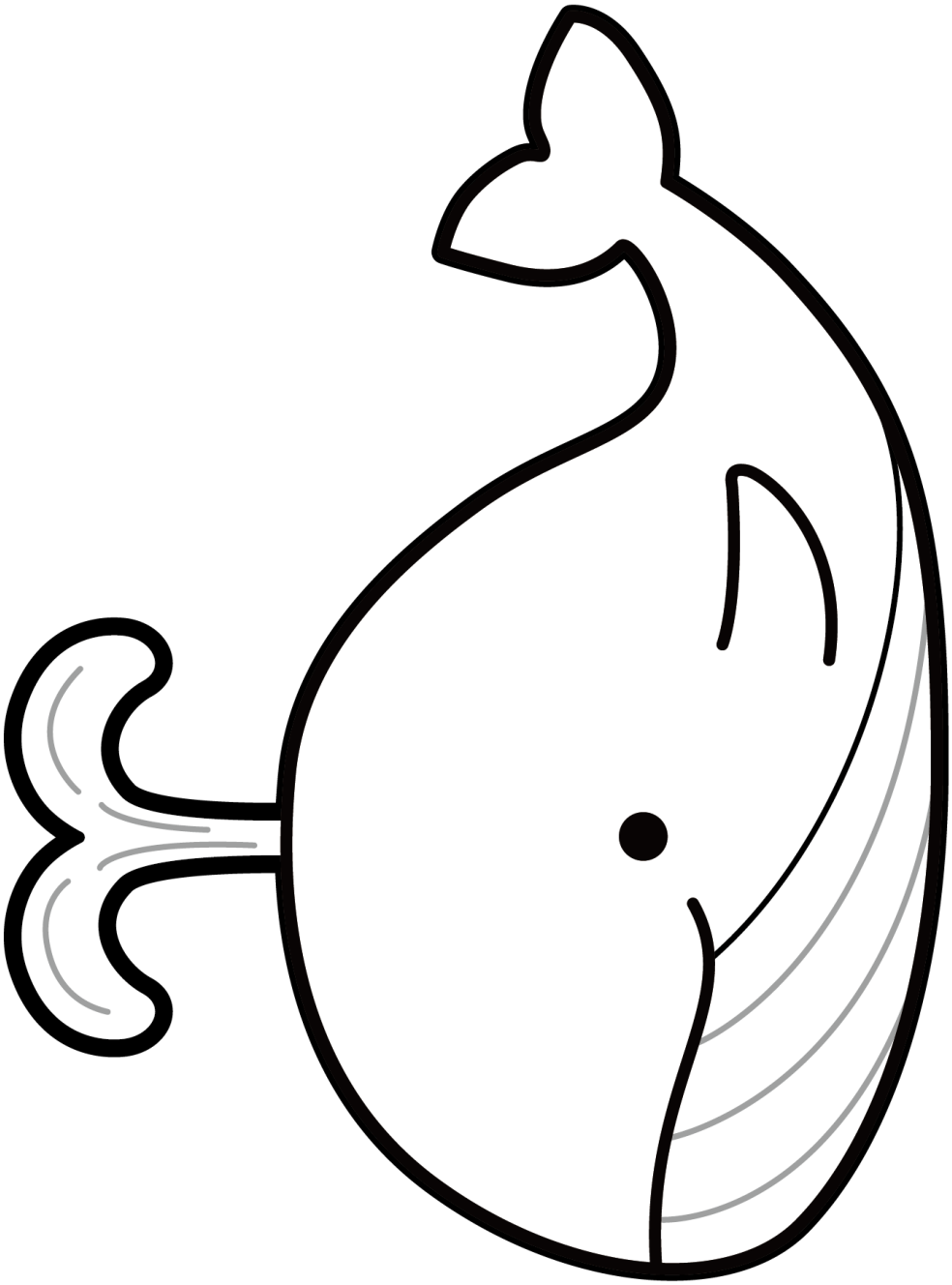

＜ぬりえ＞

白鳥

〔導入Ｌ－２－Ⅱ－①〕

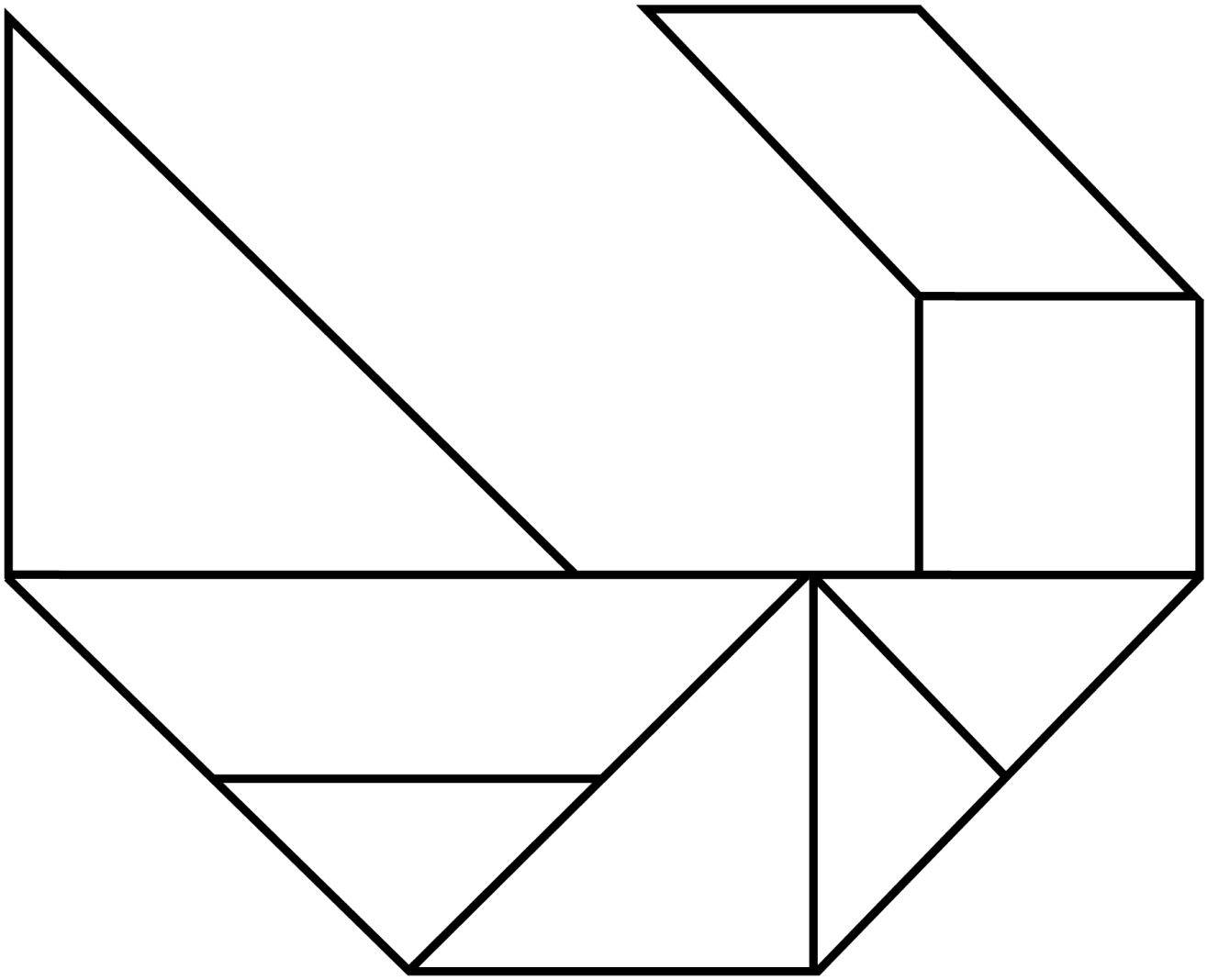

＜天地パズル＞

平面位置

左のお手本通りに写してください。

(1)

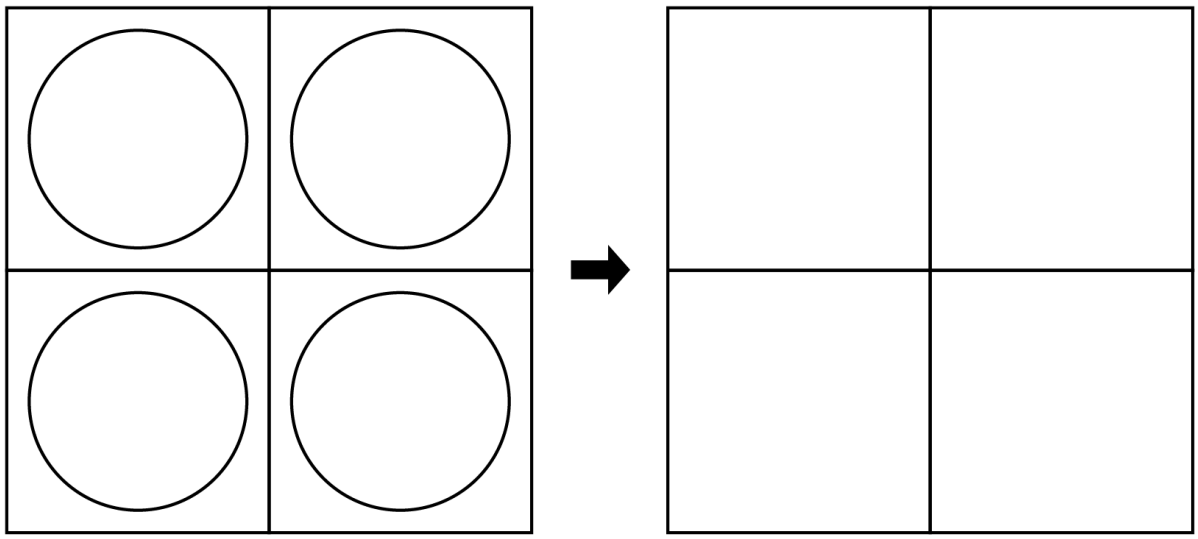

(2)

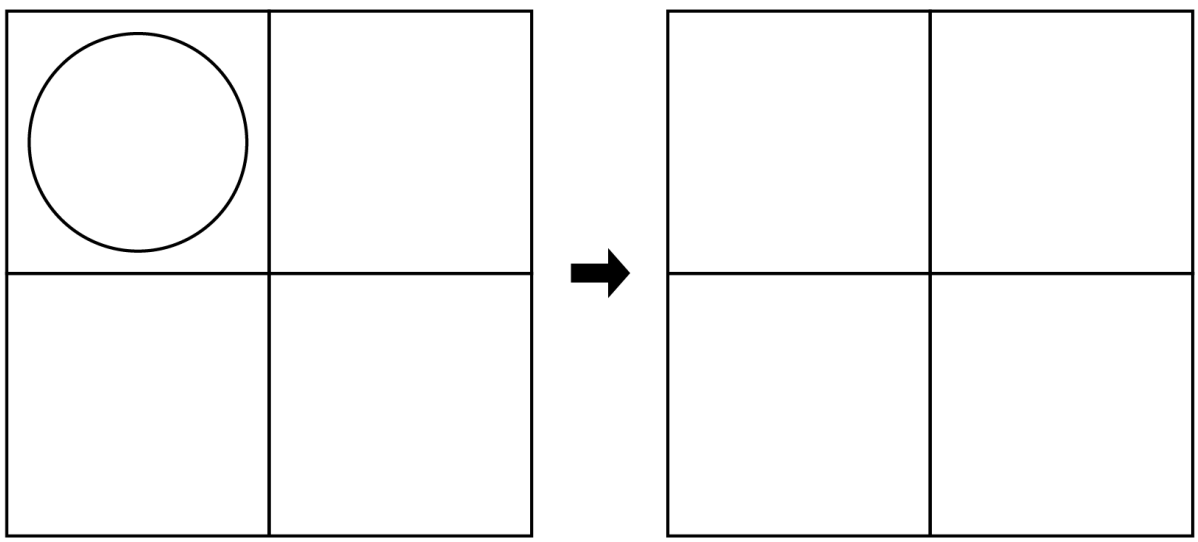

線を創る

魚まで線をなぞってください。

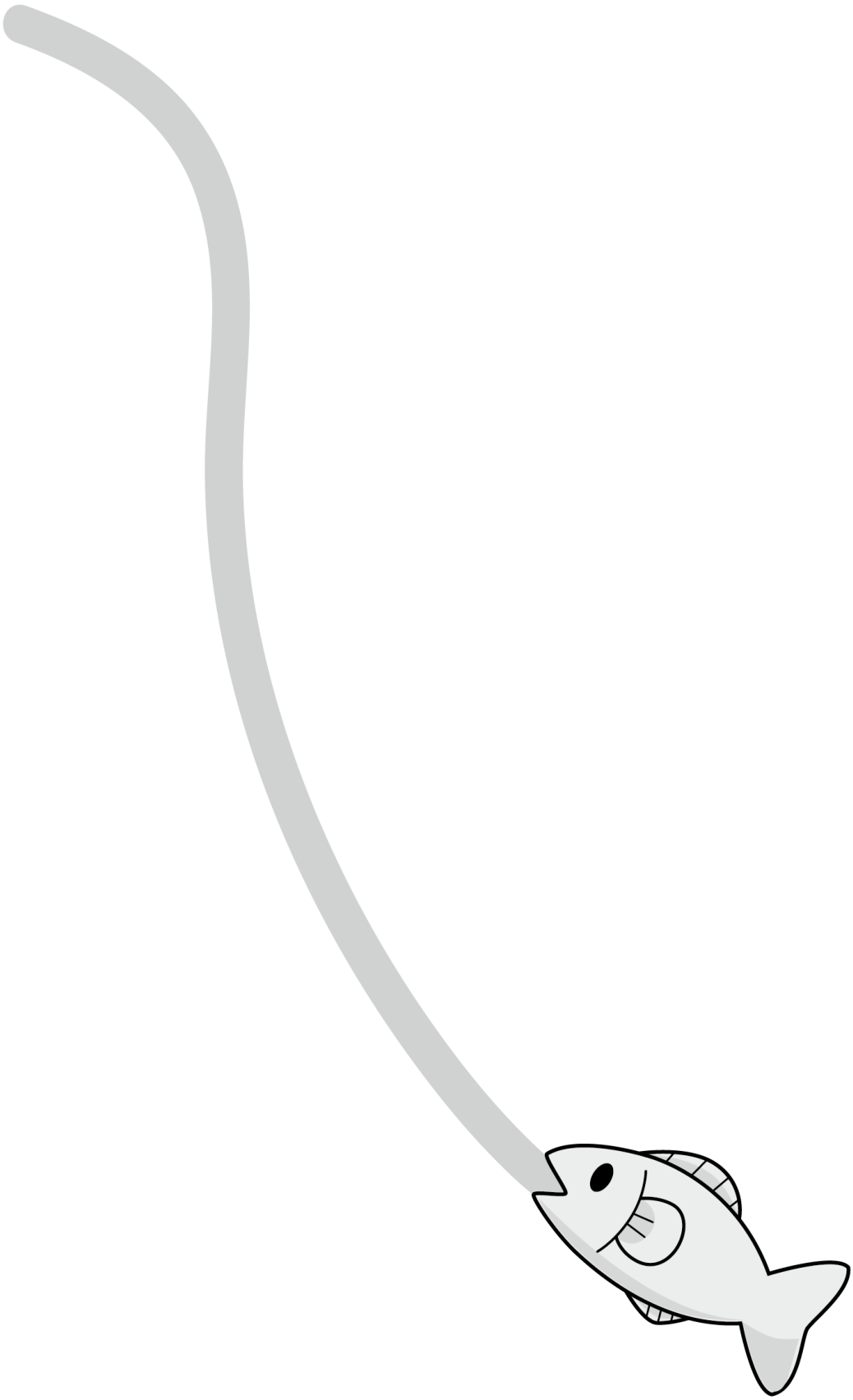

点をつないで、お手本通りの形をつくりましょう。

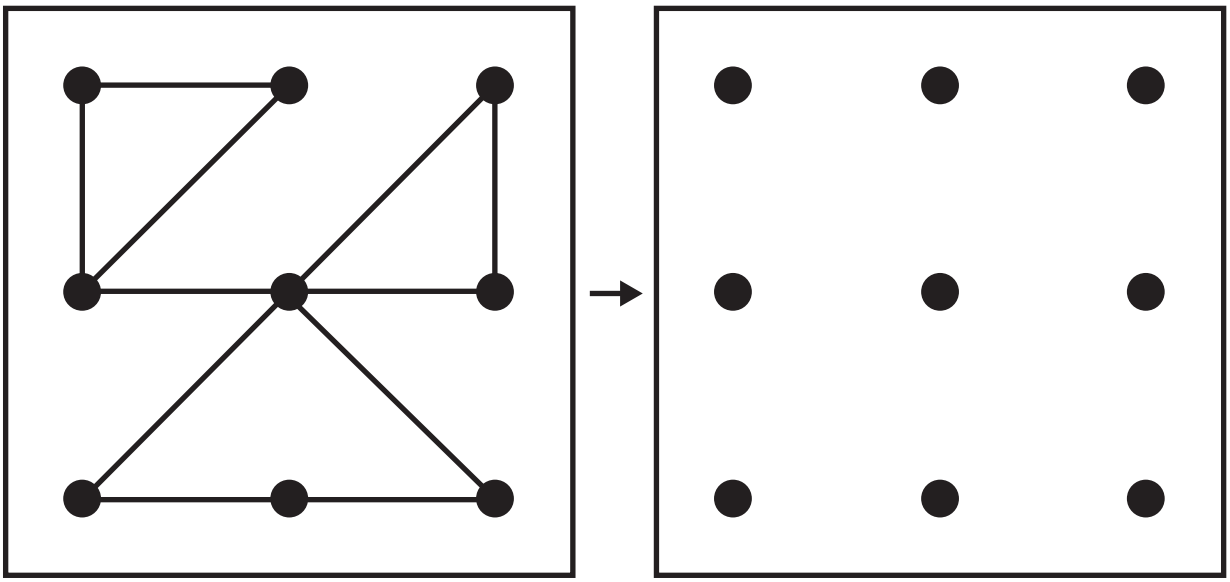

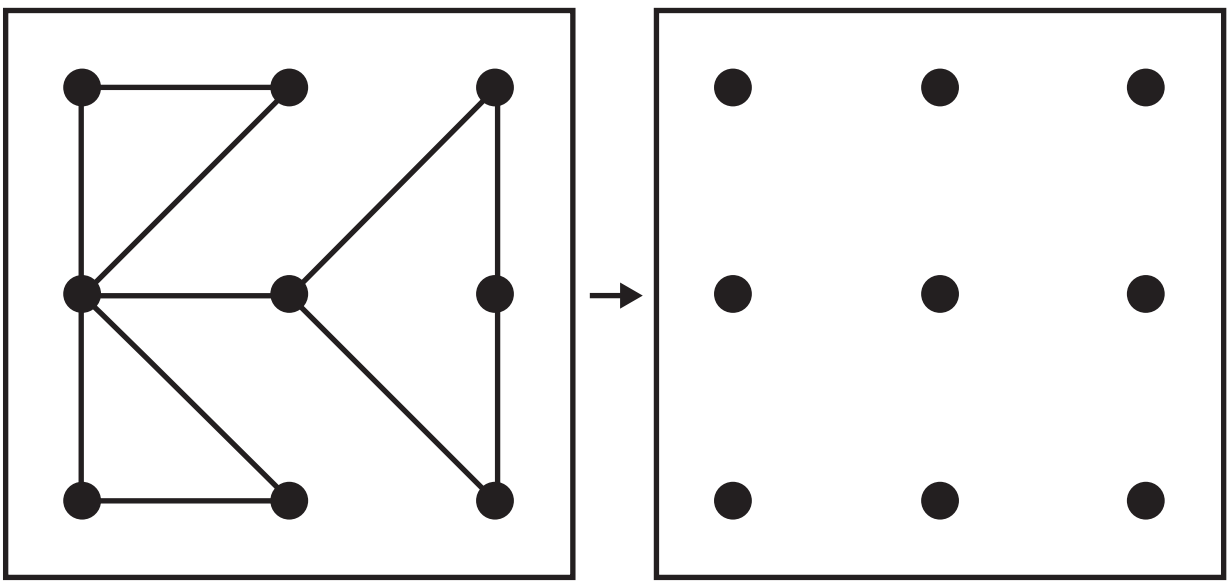

左のお手本通りに写してください。

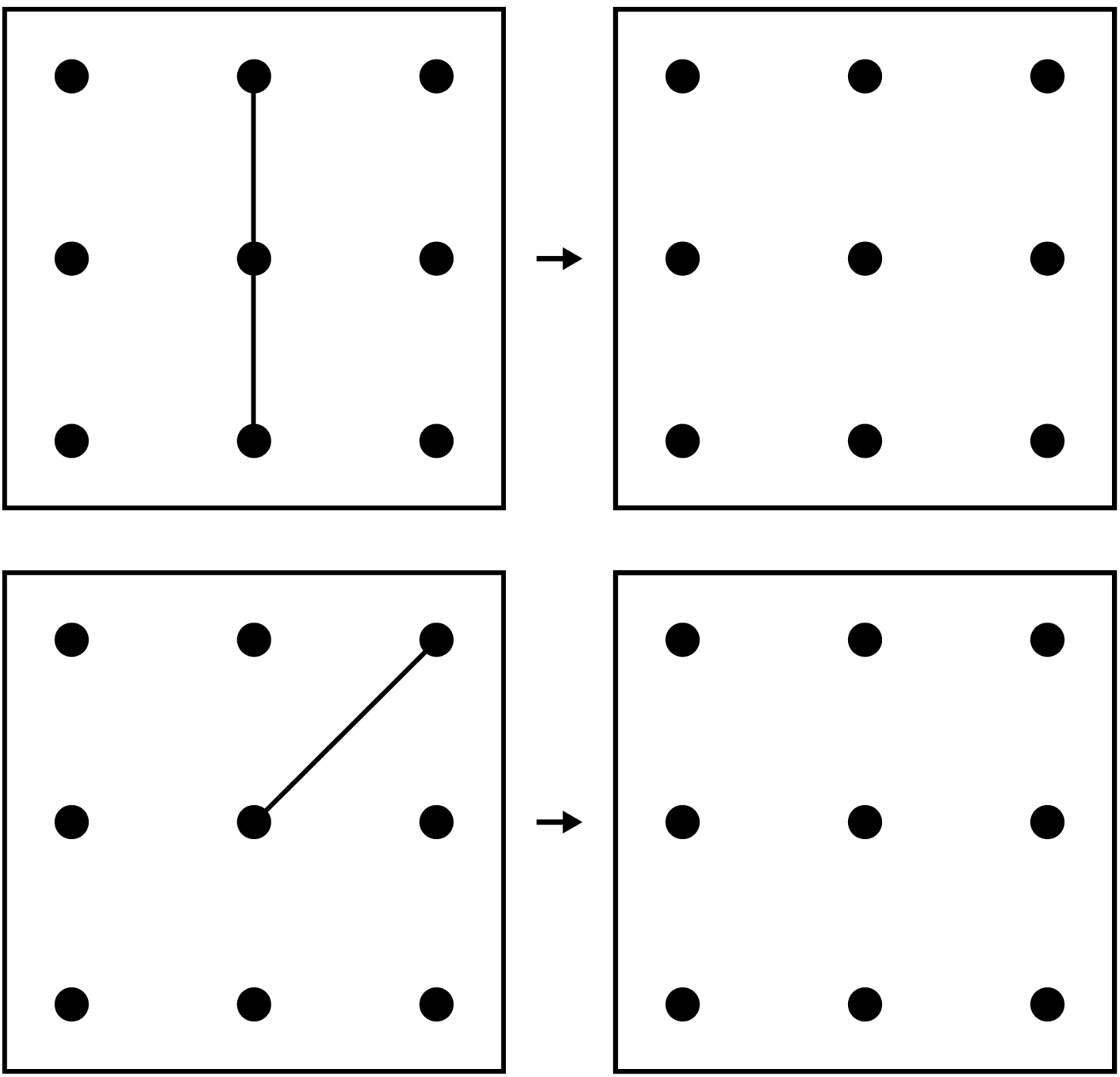

点をつないで、お手本通りの形をつくりましょう。

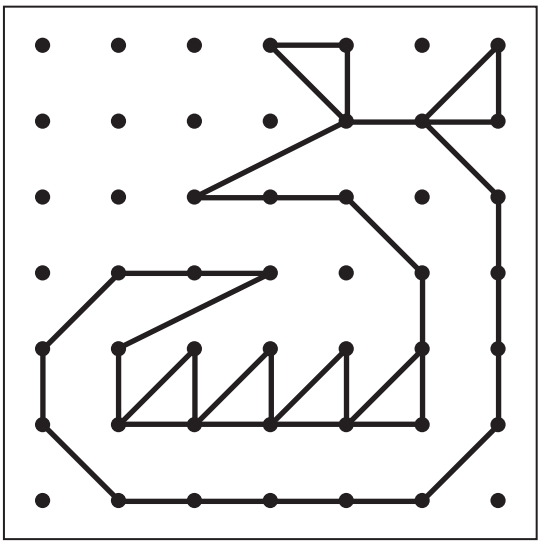

→

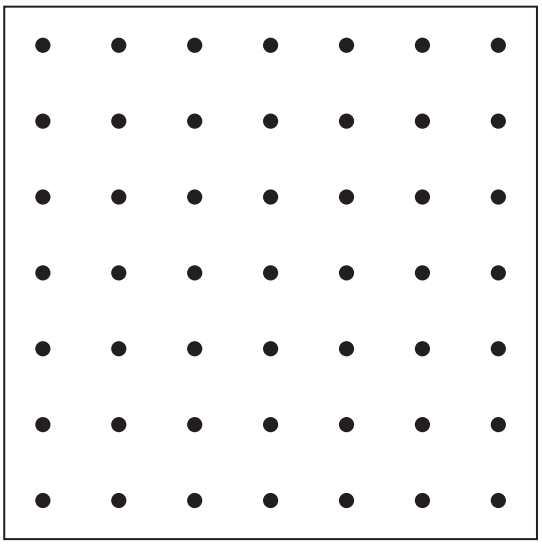

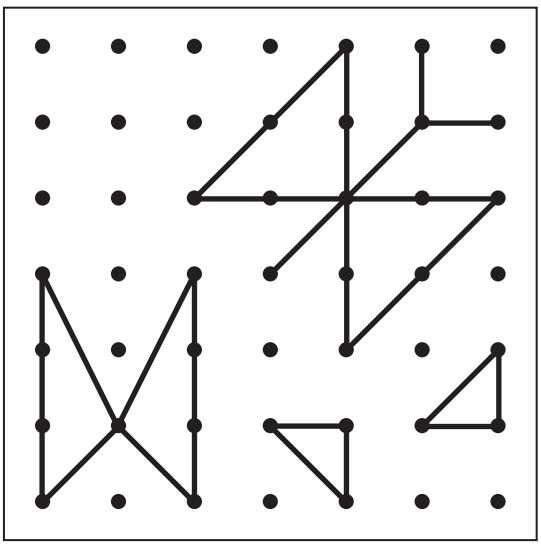

→

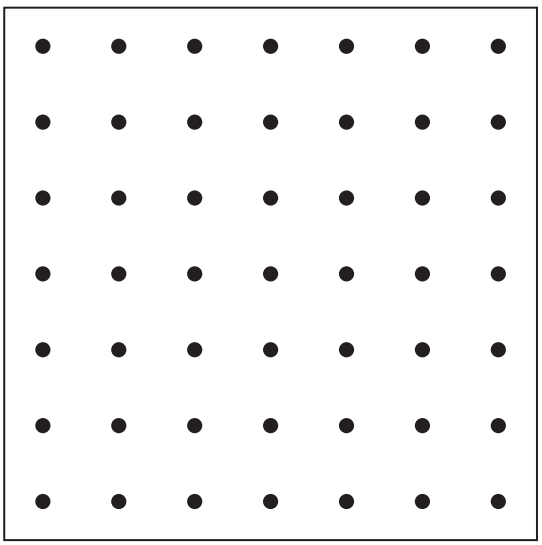

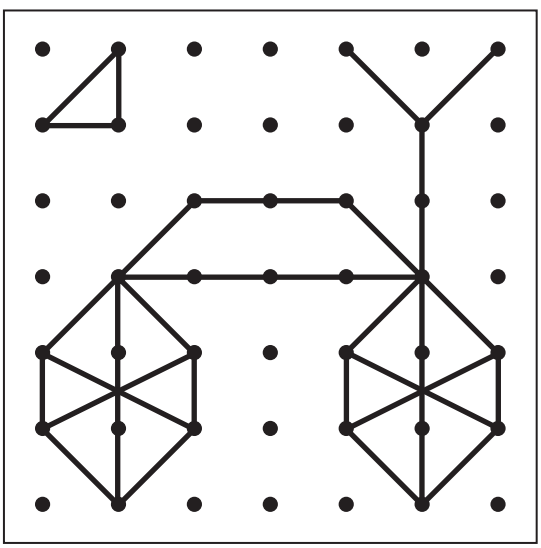

→

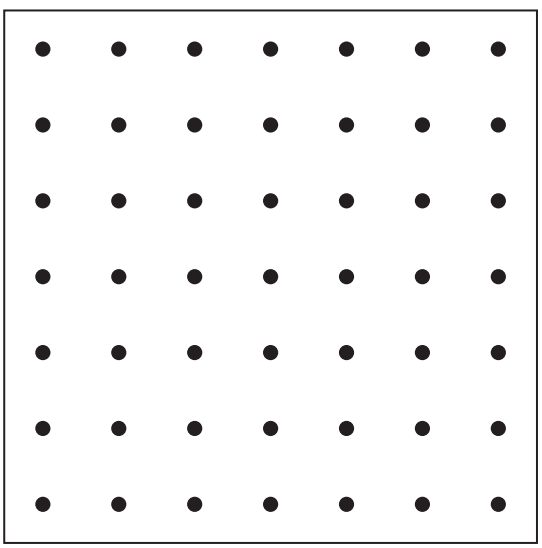

いくつですか〈3〉〈6〉〈9〉

〔初級Ｌ－1－Ｉ－⑥〕

(1)

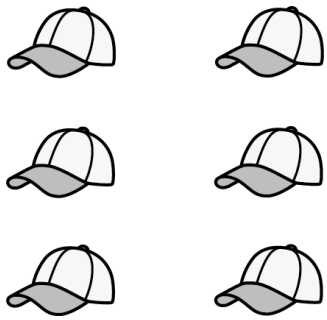

(2)

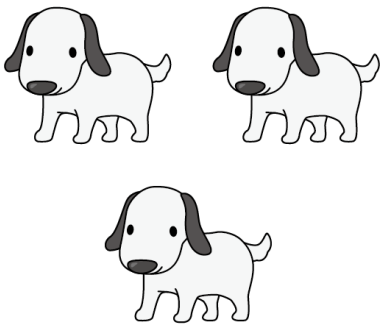

(3)

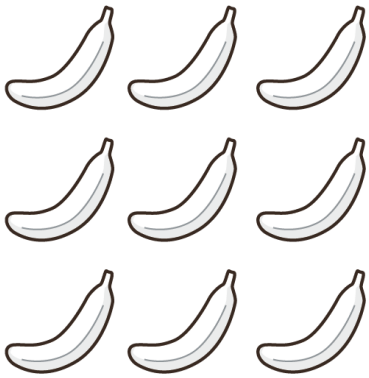

(4)

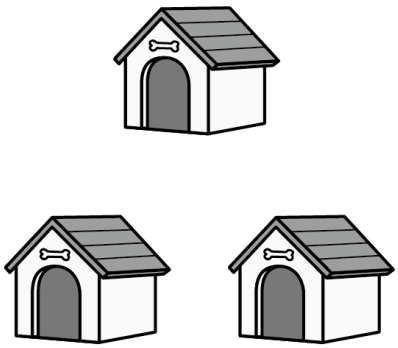

(5)

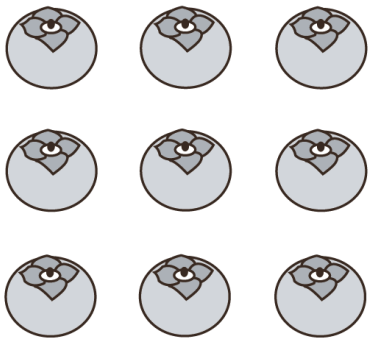

(6)

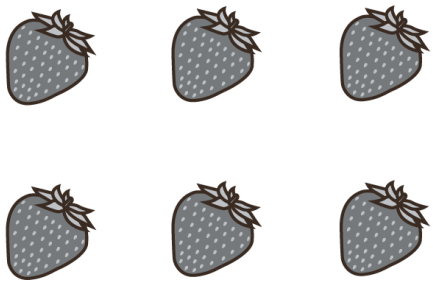

話の判断

〔初級Ｌ－１－Ｉ－⑨〕

１題ずつ問題をして答えを書きましょう。（１題につき 10 秒間）

⑴飛行機とヘリコプターでは、飛行機が高いところを飛んでいます。
　ヘリコプターとツルとでは、ヘリコプターの方が高いところを飛んでいます。
　一番高いところを飛んでいるものはどれですか。

⑵ミカンとブドウでは、ブドウが重く、リンゴとブドウでは、リンゴが重い時、
　一番軽いくだものはどれですか。

〔上級Ｌ－1－Ｉ－⑥〕

長さをはかる（１）

（１５ｃｍ～３０cmのものさしで）

次の　線の長さは　どれだけあるでしょうか。

①

②

③

④

⑤

⑥

⑦

⑧

積木の数はいくつ？〈見えない数〉

〔上級Ｌ－１－Ⅲ－④〕

①(　　)

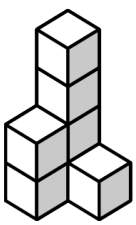

②(　　)

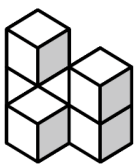

③(　　)

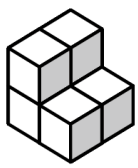

④(　　)

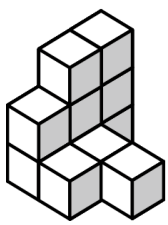

⑤(　　)

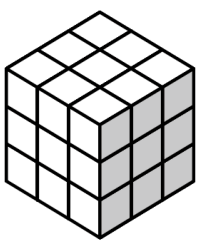

⑥(　　)

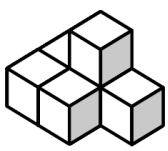

⑦(　　)

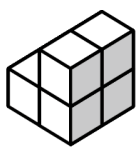

⑧(　　)

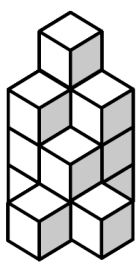

⑨(　　)

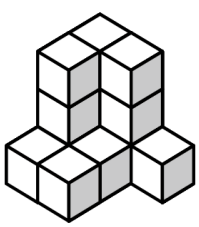

⑩(　　)

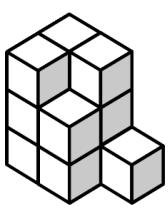

⑪(　　)

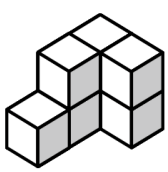

⑫(　　)

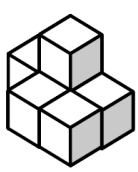

⑬(　　)

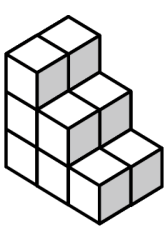

⑭(　　)

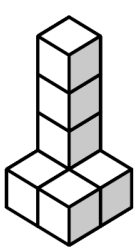

⑮(　　)

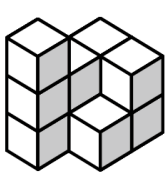

⑯(　　)

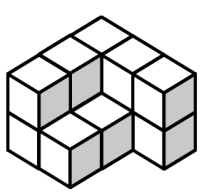

⑰(　　)

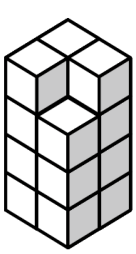

⑱(　　)

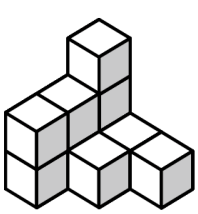

⑲(　　)

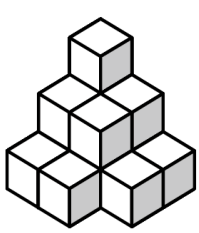

⑳(　　)

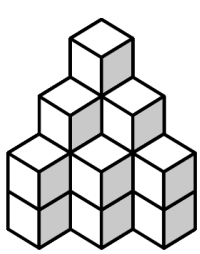

インコ

〈折り紙〉

〔上級Ｌ－４－Ｉ－②〕

①

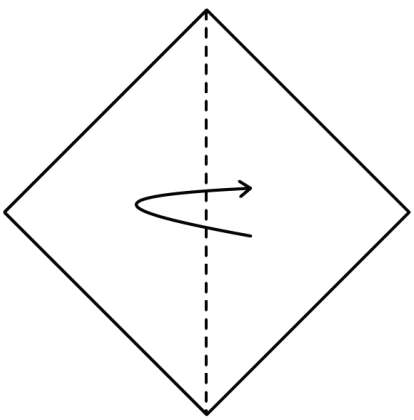

二つに折って
折り目をつける

②

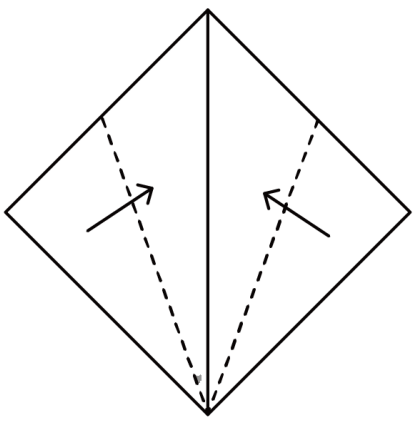

中心線で両側が合うように
やじるしの方へ折る

③

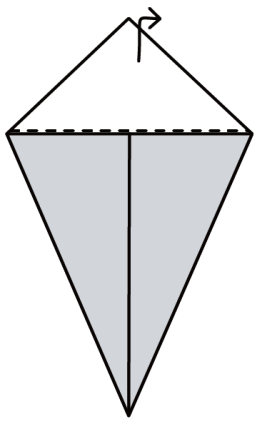

線にそって
向こう側へ折る

④

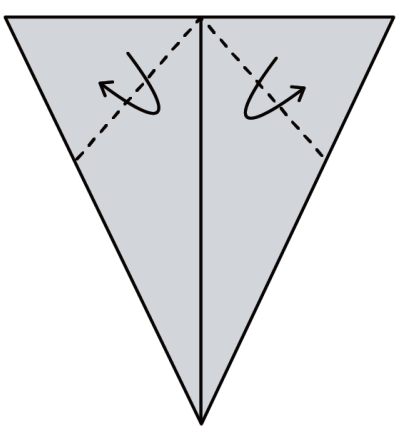

線にそって
折り目をつける

⑤

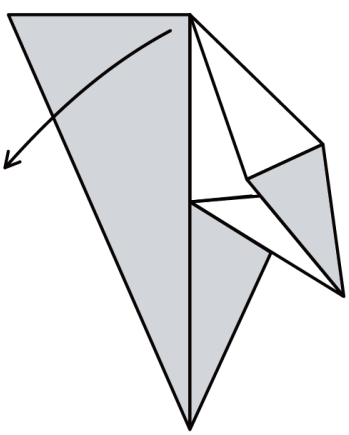

ひきだして折る

⑥

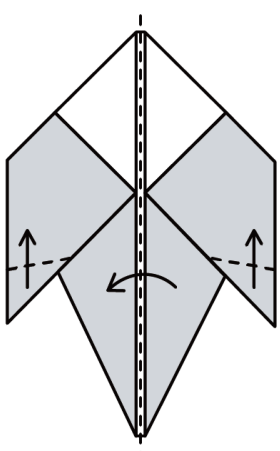

両側を線にそって
やじるしの方へ折る

真ん中の線にそって
やじるしの方へ折る

⑦

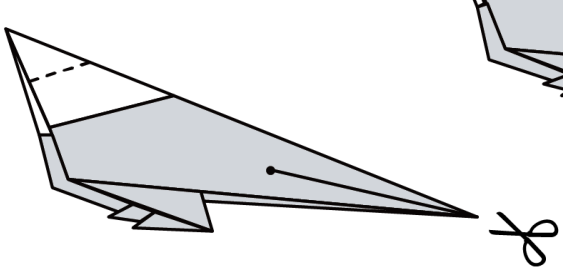

なかわりおりをして、
太線を切る

⑧

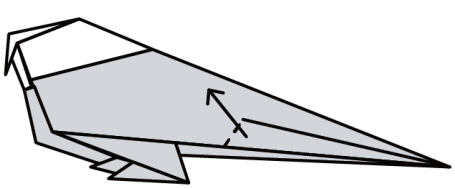

線にそってやじるしの方へ
折り上げる

⑨

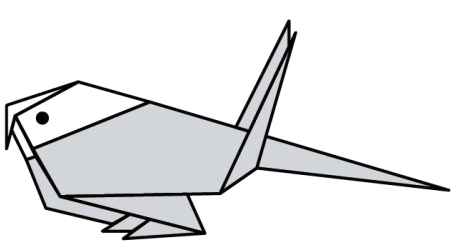

目を書いて
できあがり

⑥ いぬ

◇ 脳の中で折り、折れ線をえんぴつでなぞりましょう。

①

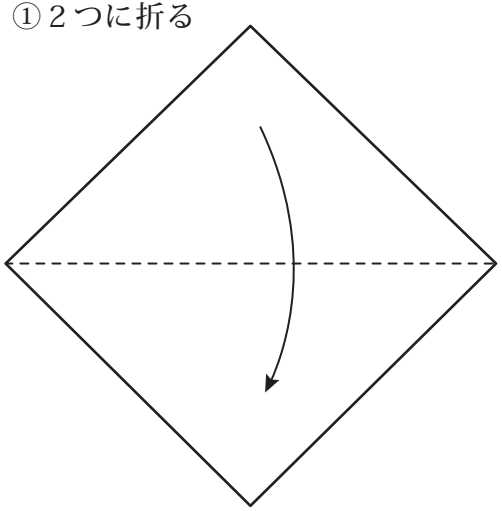

２つに折る

②

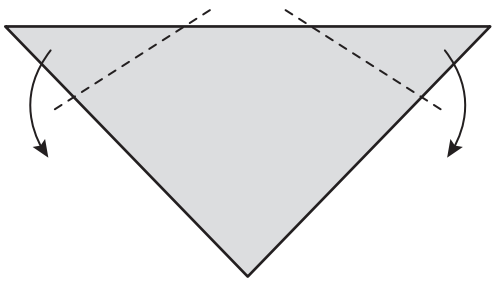

線にそって折る

③

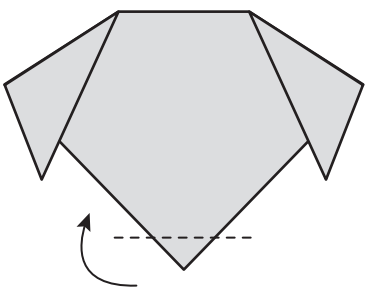

線にそってむこう側へ折る

④

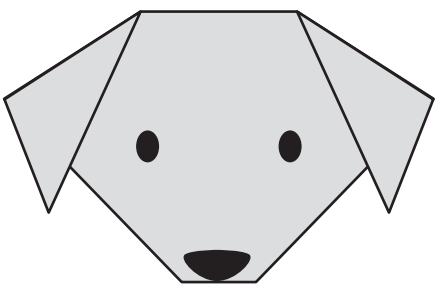

目とはなをかいて
できあがり

㉕ えりまきトカゲ

◇ 脳の中で折り、折れ線をえんぴつでなぞりましょう。

①

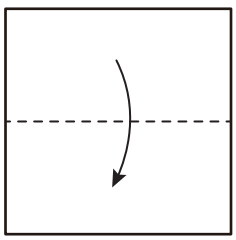

２つに折る

②

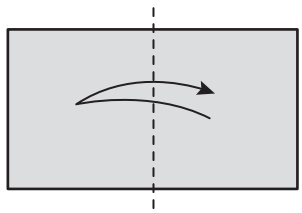

２つに折って
折り目をつける

③

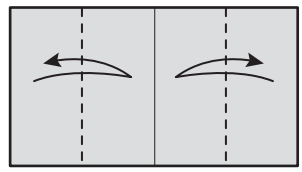

折り目をつける

④

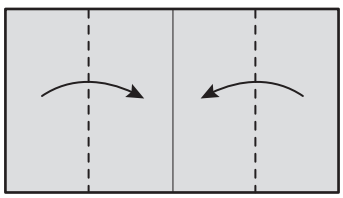

中をひらいて三角に折りつぶす

⑤

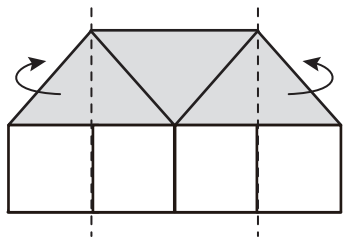

線にそってむこう側へ折る

⑥

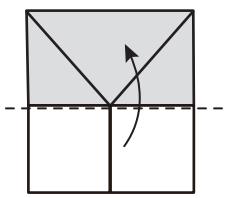

線にそって折る

⑦

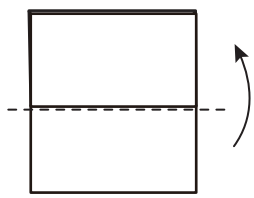

うらも同じように折る

⑧

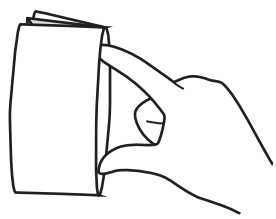

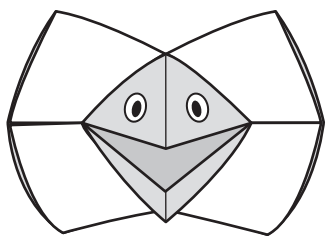

ひとさし指と
おや指を入れて
中を広げる

⑨目をかいて
できあがり

インディアン

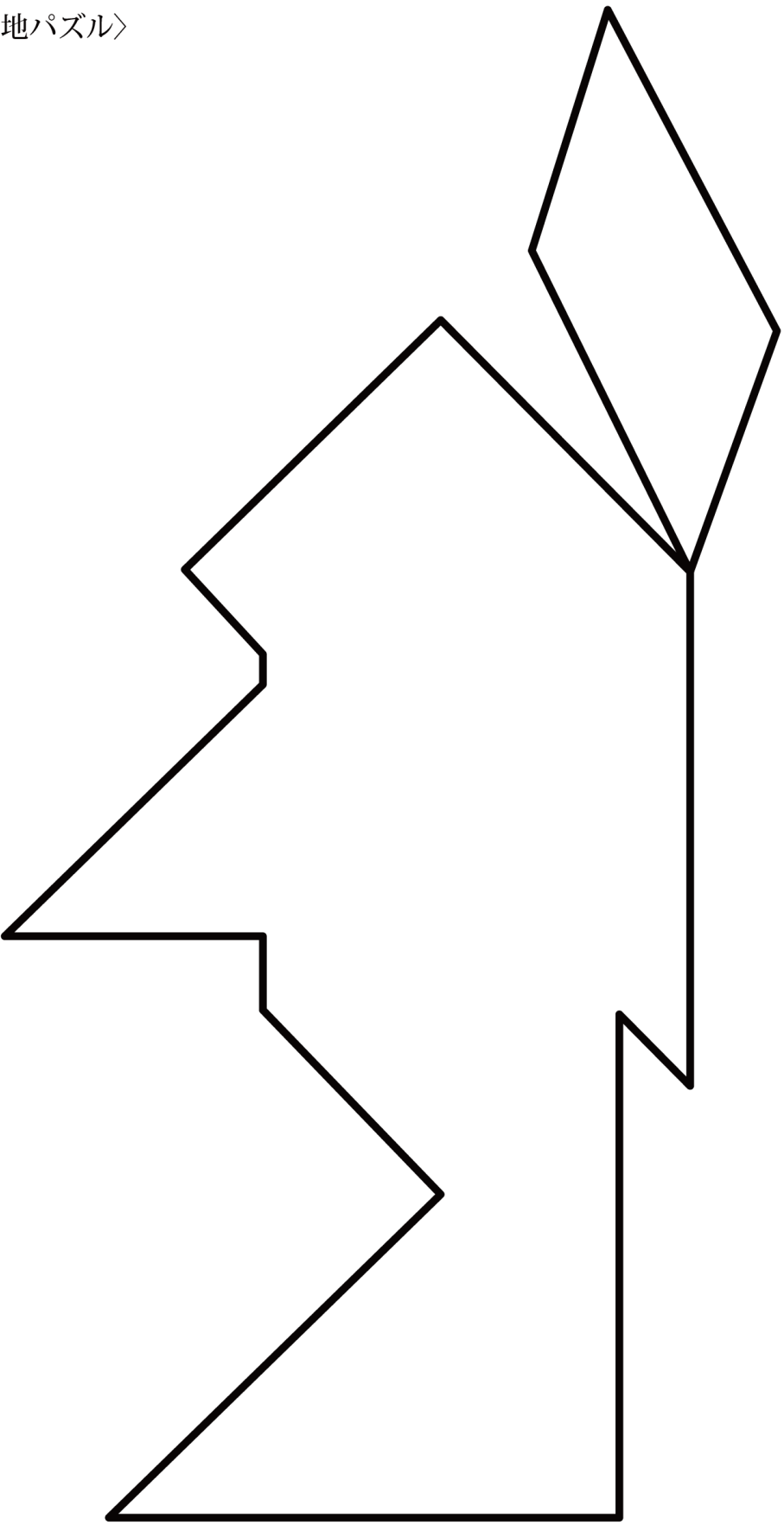

〈天地パズル〉

どちらが＜１＞ですか

〔導入Ｌ－１－Ⅱ－⑥〕

＜１＞の方に○をしてください。

(1)

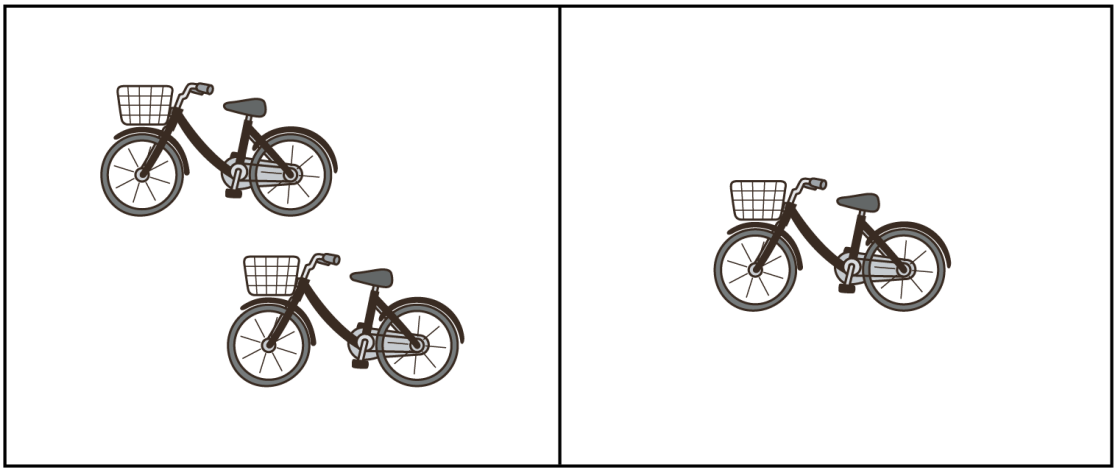

(2)

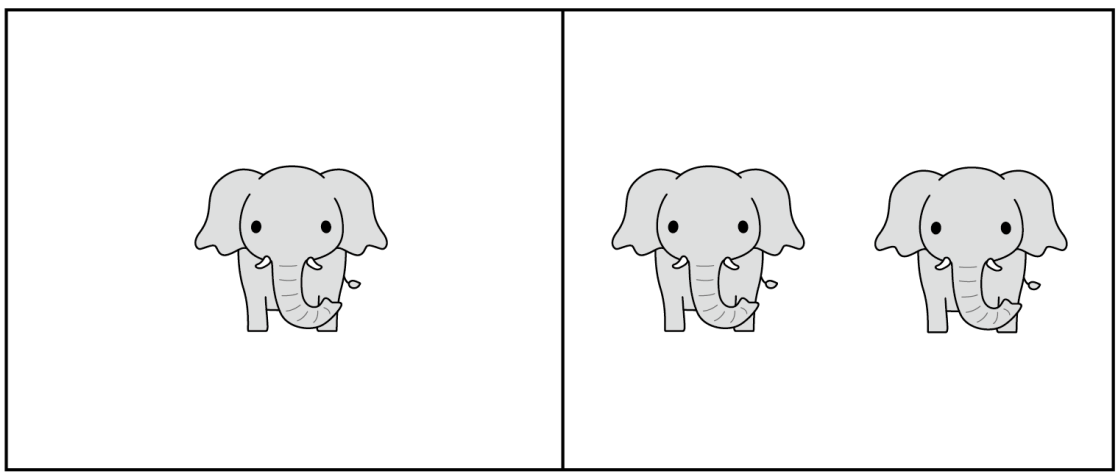

(3)

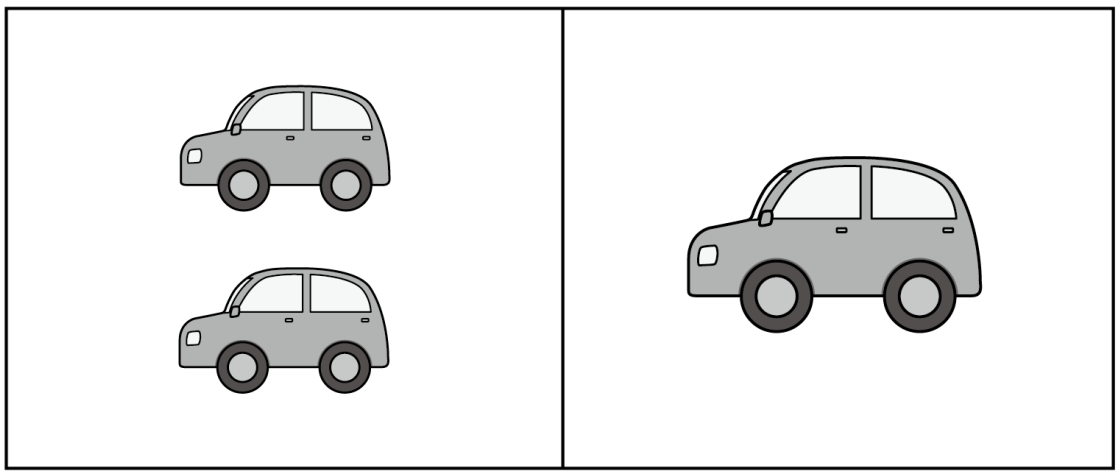

これは何ですか

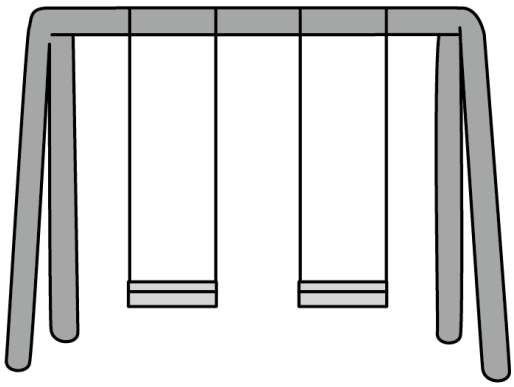

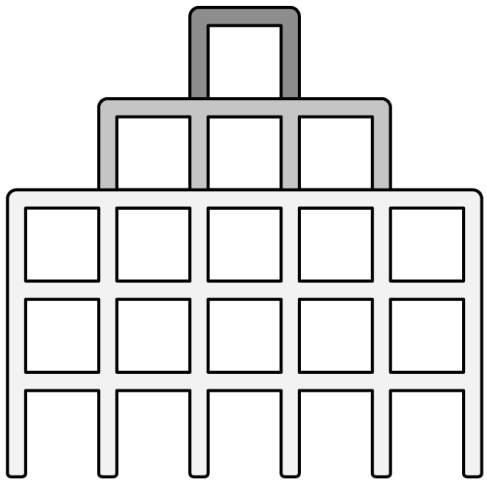

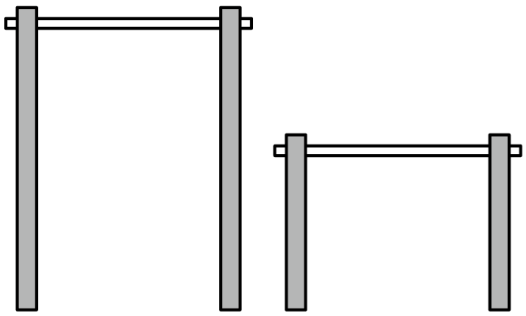

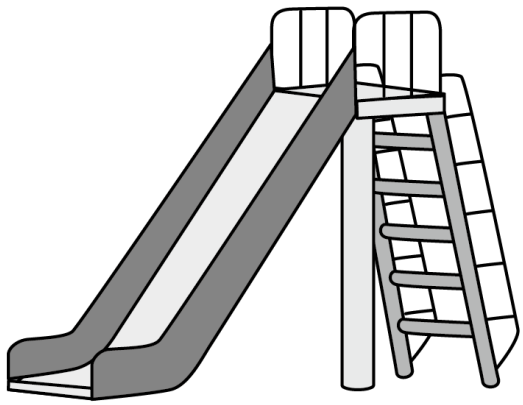

〔導入Ｌ－１－Ⅲ－⑨〕

これは何か聞いてください。

これは何ですか

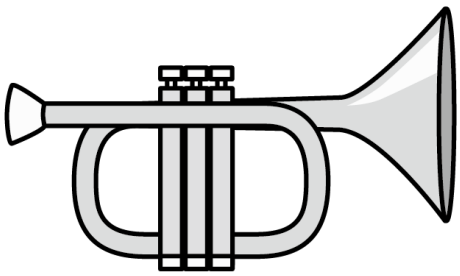

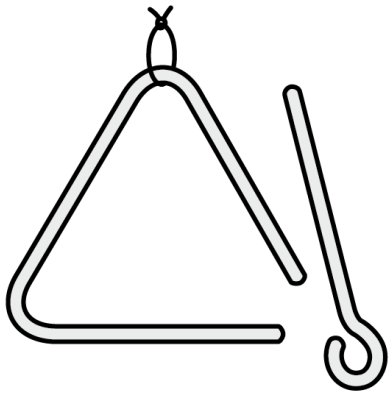

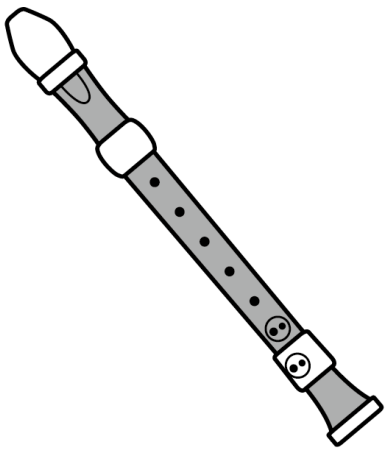

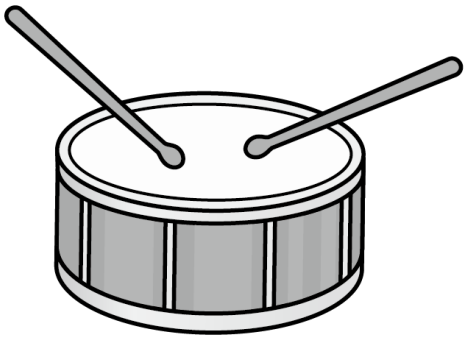

〔導入Ｌ－１－Ⅲ－⑩〕

これは何か聞いてください。

どちらが長いですか。

〔導入Ｌ－1－Ⅱ－④〕

長いほうに○をしてください。

(1)

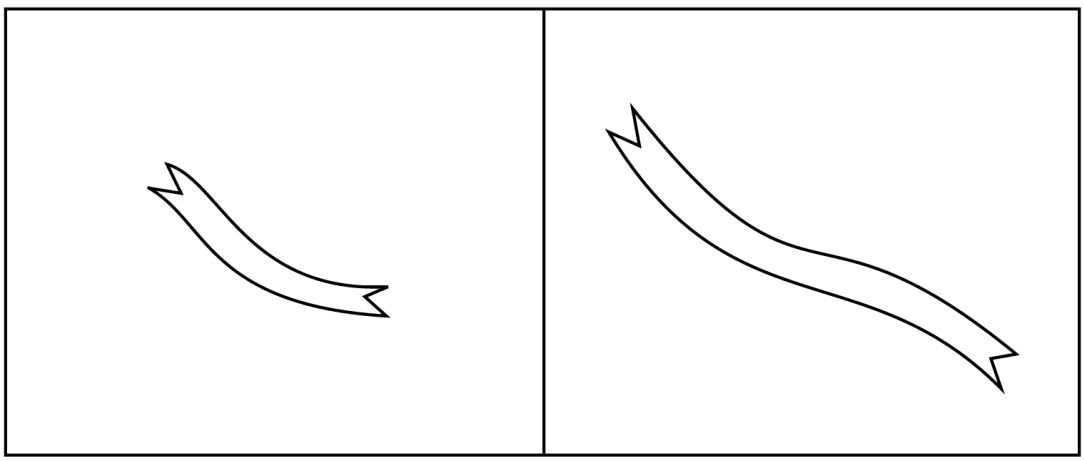

(2)

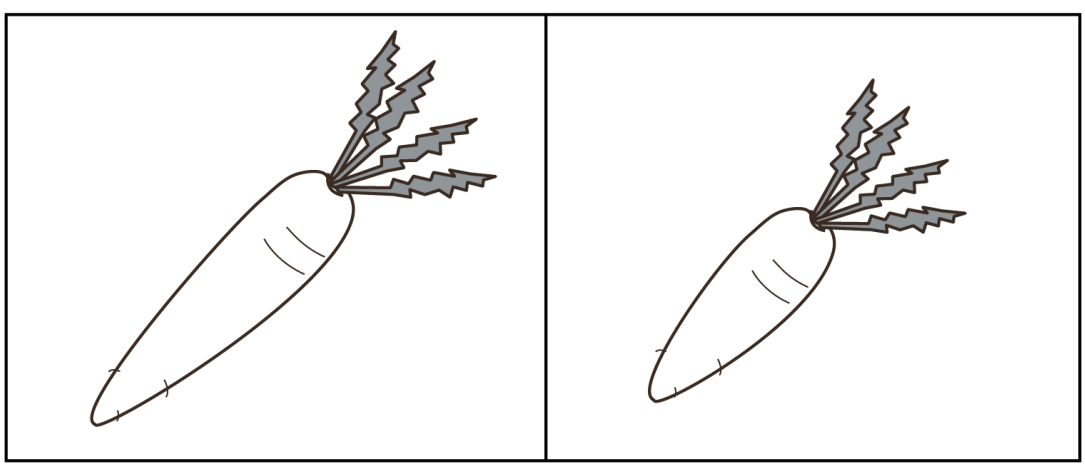

(3)

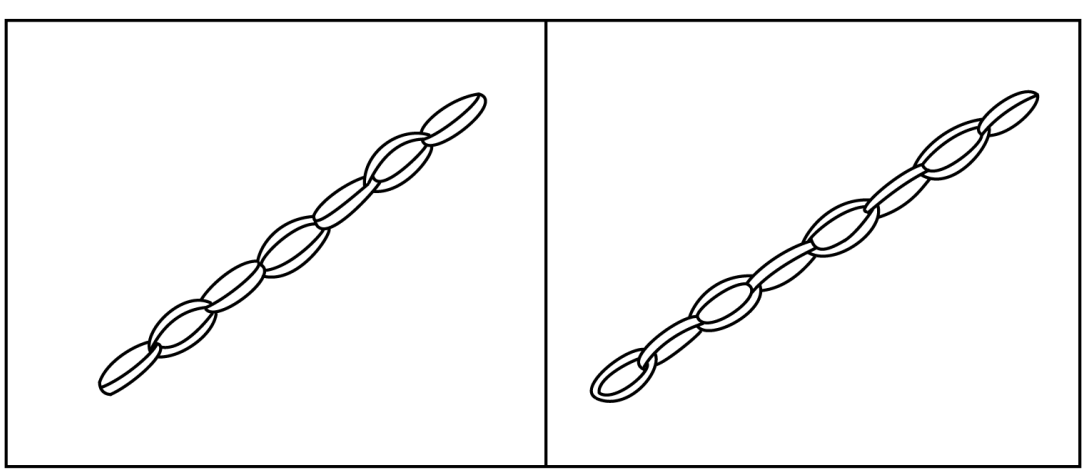

どちらが短いですか。

〔導入Ｌ－1－Ⅱ－⑤〕

短いほうに○をしてください。

(1)

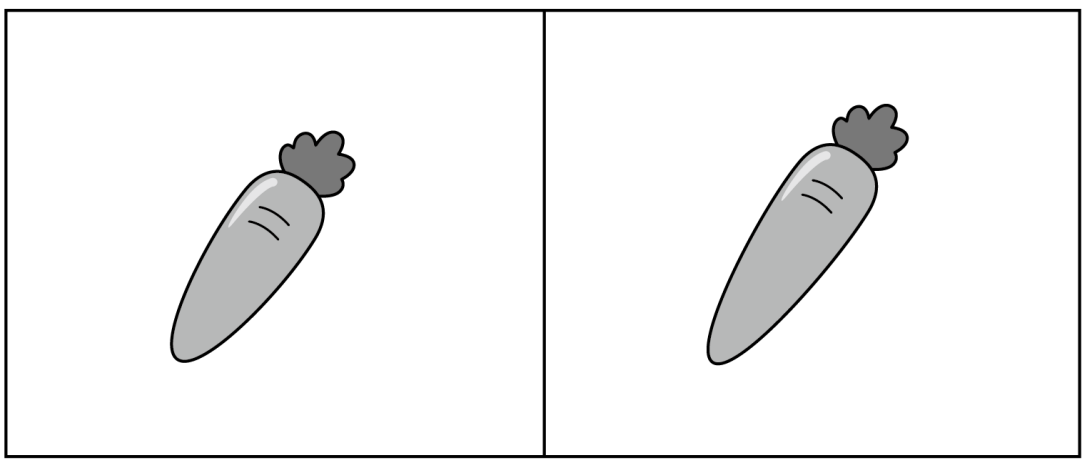

(2)

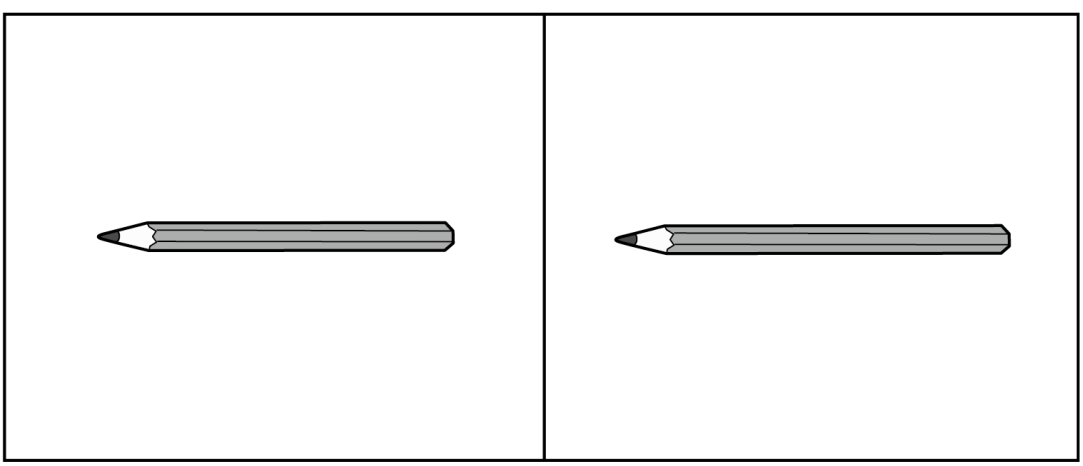

(3)

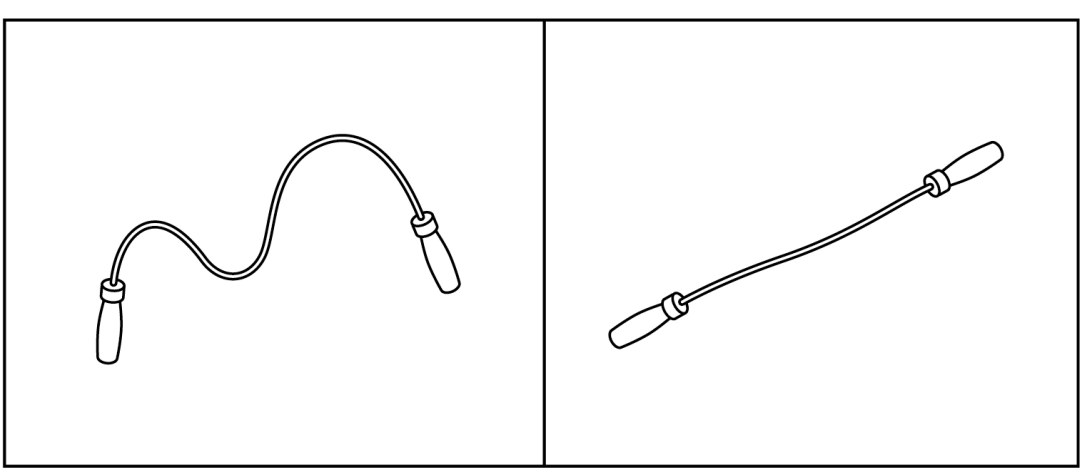